## 第 8 章 :フィードバック制御系の設計法

8.3 位相進み-遅れ補償による制御系設計 [in situ]

キーワード : ループ整形, 位相遅れ補償,

学習目標 : 位相遅れ補償による制御系設計を習得する。

1

## 位相遅れ補償

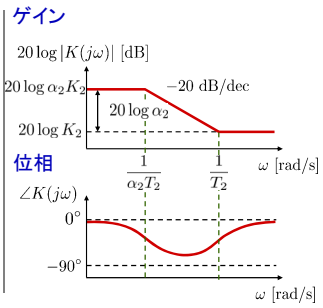

図8.10 位相遅れ補償のボード線図

コントローラ

$$K(s) = K_2 \frac{\alpha_2(T_2 s + 1)}{\alpha_2 T_2 s + 1} \quad (\alpha_2 > 1)$$

定常特性の改善

$+20\log\alpha_2$ [dB]

$(K(0) = \alpha_2 K_2,\ K(\infty) = K_2)$

[注] 位相遅れ:(安定性の劣化の原因)

➡ 折点角周波数 $1/T_2$ を適切に

2

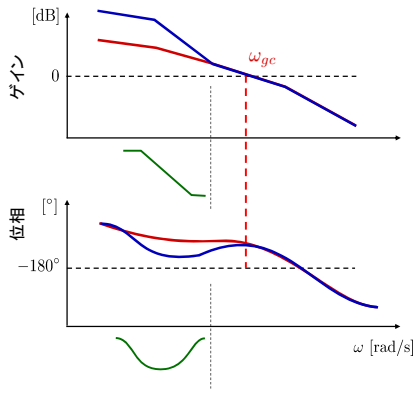


3

## 位相遅れ補償とPI制御の違い

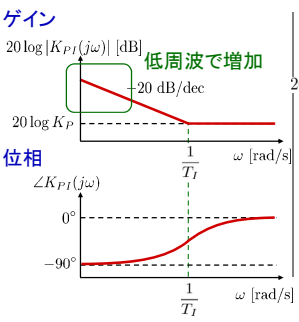


図8.3 PI 補償のボード線図

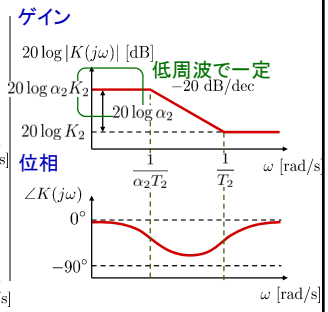


図8.10 位相遅れ補償のボード線図

4

## 位相遅れ補償の設計手順

[ステップ1] 位相余裕やゲイン交差周波数に着目し, 望ましい過渡応答特性が得られるようにゲイン補償 $K_2$を決める。

[ステップ2] [ステップ1]の $K_2$ を用いて開ループ伝達関数のボード線図を描き, その低周波ゲインを評価する。

[ステップ3] 低周波ゲインが $+20\log\alpha_2$ [dB]上がることを考慮し, 定常特性に関する仕様を満たすようにパラメータ $\alpha_2$ の値を定める。

[ステップ4] 位相遅れにより安定性が劣化しないように, 折点角周波数 $\omega = \frac{1}{T_2}$ をゲイン交差周波数より 1dec 程度下になるように選ぶ。もうひとつの折点角周波数を $\omega = \frac{1}{\alpha_2 T_2}$ と定める。

[ステップ5] 以上で設計パラメータ $K_2,\ \alpha_2,\ T_2$ が定められたので, 位相遅れ補償を構成する。

5

## [ 例 8.3 ]

制御対象

$$P(s) = \frac{10}{s(s+1)(s+10)}$$

性能仕様

速度偏差定数(定常特性) $K_v \geq 10$

位相余裕(減衰特性) $\mathrm{PM} \geq 40°$

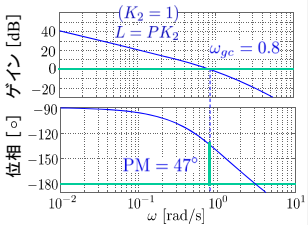

図8.11 位相遅れ補償と開ループ特性

[ステップ1] 位相余裕やゲイン交差周波数に着目し, 望ましい過渡応答特性が得られるようにゲイン補償 $K_2$を決める。

ゲイン交差周波数

$\omega_{gc} \approx 0.8$ [rad/s]

位相余裕

$\mathrm{PM} = 47°$

$\mathrm{PM} \geq 40°$ を満たす

OK

➡ $K_2 = 1$

6

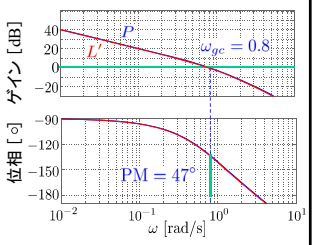

図8.11 位相遅れ補償と開ループ特性

[ステップ2] [ステップ1]の $K_2$ を用いて開ループ伝達関数のボード線図を描き，その低周波ゲインを評価する。

開ループ伝達関数

$$L' = PK_2 = \frac{10}{s(s+1)(s+10)} \quad (K_2 = 1)$$

速度偏差定数

$$K_v' = \lim_{s\to 0} sL'(s) = \lim_{s\to 0}\frac{10}{(s+1)(s+10)} = 1$$

性能仕様は $K_v \geq 10$

低周波ゲイン10倍以上必要

7

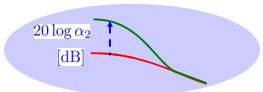

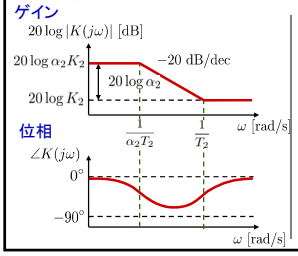

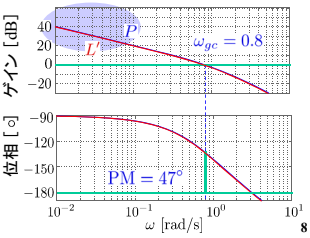

[ステップ3] 低周波ゲインが $+20\log\alpha_2$ [dB] 上がることを考慮し，定常特性に関する仕様を満たすようにパラメータ $\alpha_2$ の値を定める。

低周波ゲイン10倍で

速度偏差定数 $K_v = 10$

$\alpha_2 = 10$

8

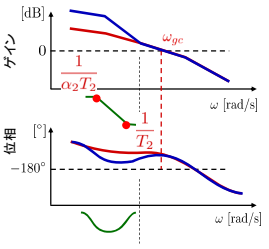

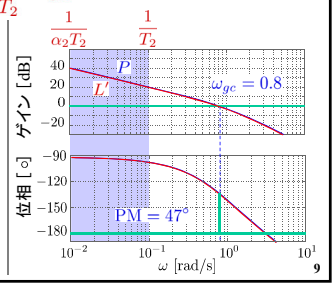

[ステップ4] 位相遅れにより安定性が劣化しないように，折点角周波数 $\omega = \frac{1}{T_2}$ をゲイン交差周波数より 1dec 程度下になるように選ぶ。もうひとつの折点角周波数を $\omega = \frac{1}{\alpha T_2}$ と定める。

$T_2 = 10(\omega = 0.1)$と選べば，ゲイン交差周波数 $\omega_{gc}$より十分に小さい．

折点角周波数 $\frac{1}{\alpha_2 T_2} = 0.01,\ \frac{1}{T_2} = 0.1$

9

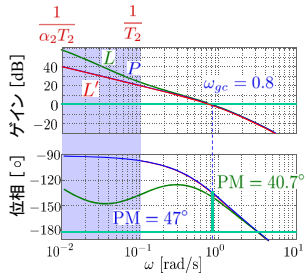

[ステップ5] 以上で設計パラメータ $K_2,\ \alpha_2,\ T_2$ が定められたので，位相遅れ補償を構成する。

位相遅れ補償

$$K(s) = K_2\frac{\alpha_2(T_2 s+1)}{\alpha_2 T_2 s+1}$$

$K_2 = 1, \alpha_2 = 10,\ T_2 = 10$

$$K(s) = 1\cdot\frac{10(10s+1)}{10\cdot 10s+1} = \frac{s+0.1}{s+0.01}$$

ゲイン交差周波数 $\omega_{gc} = 0.8$

位相余裕 PM $\geq 40°$

10

[CHECK]

性能仕様

速度偏差定数（定常特性）$K_v \geq 10$

位相余裕（減衰特性）PM $\geq 40$

$$L(s) = P(s)K(s) = \frac{10(s+0.1)}{s(s+0.01)(s+1)(s+10)}$$

$$K_v = \lim_{s\to 0} sL(s) = \frac{1}{0.1} = 10 \quad \text{OK}$$

PM $\geq 40°$, $\omega_{gc} \approx 0.8$　OK

ステップ応答，ランプ応答　OK

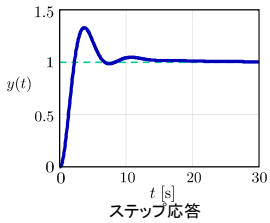


ステップ応答

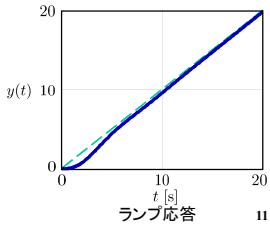


ランプ応答

11

MATLAB演習

制御対象（モータ）

$$P(s) = \frac{10}{s(0.0933s+1)}$$

性能仕様

速度偏差定数（定常特性）$K_v \geq 20$

位相余裕（減衰特性）PM $\geq 40°$

[ステップ1] file8_1.m を実行

- $L(s) = P(s)K_2, (K_2 = 1)$ のゲイン交差周波数 $\omega_{gc}$，位相余裕PMを求め，位相余裕が性能を満たすように $K_2$ を設計せよ。
- 設計した $K_2$ のときのゲイン交差周波数 $\omega_{gc}$，位相余裕PMを求めよ。

file8_1.m

```
% ------------------------------------------------------------ %
% 入力
% ------------------------------------------------------------ %
K2 = 1;
% ------------------------------------------------------------ %
```

性能を満たすようにここの数字を変える

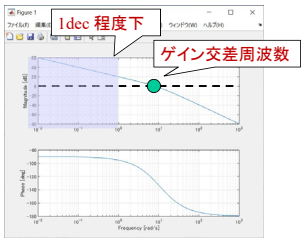

12

[ステップ2][ステップ3]

- 速度偏差定数を求めて，性能を満たすために必要なゲインを求めて，$\alpha_2$ を答えよ。

[ステップ4]

- 折点角周波数 $\omega = \dfrac{1}{T_2}$ をゲイン交差周波数より 1dec 程度下になるようにするための $T_2$ を答えよ。

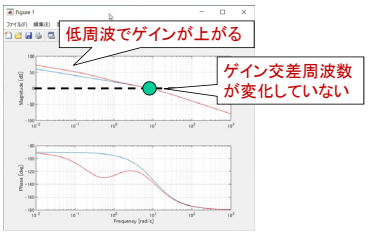

13

[ステップ5] file8_2.m を実行

- 設計パラメータ $K_2$，$\alpha_2$，$T_2$ を入れて，ゲイン交差周波数 $\omega_{gc}$，位相余裕 PM を求めよ。

file8_2.m

```
%-----------------------------------------------------------%
% 入力
%-----------------------------------------------------------%
K2 = 0;
alpha2 = 0;
T2 = 0;
```

ここの数字を変える

14

[CHECK] okure.mdl を開く

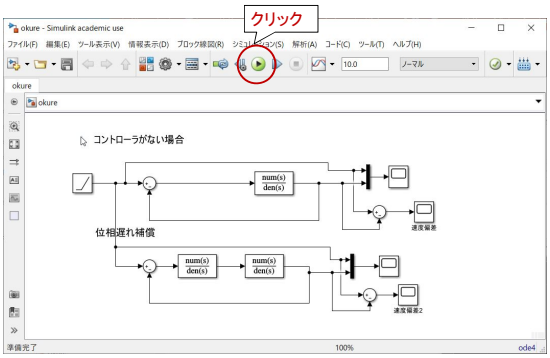


15

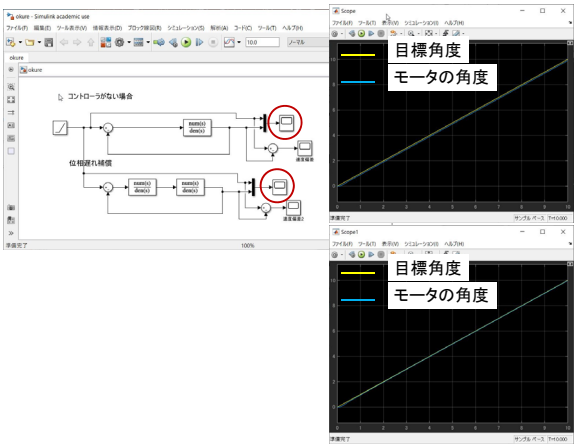


16

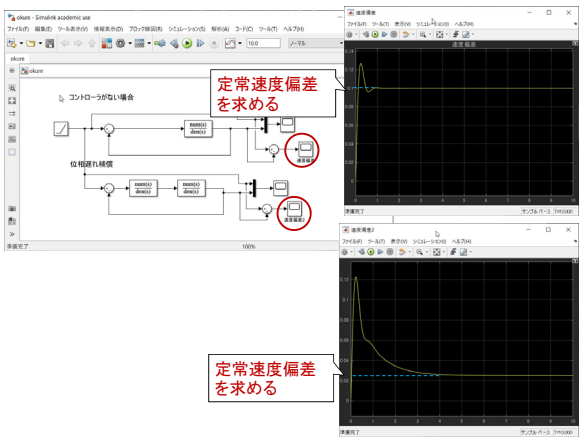


17

[図を描く]

dataplot.m を実行

18

## 第 8 章 :フィードバック制御系の設計法

8.3 位相進み-遅れ補償による制御系設計 [in situ]

キーワード： ループ整形，位相遅れ補償，

学習目標：位相遅れ補償による制御系設計を習得する。

19